POSTELØB

tal 0-1000

POST 1

Hvad har tallene til fælles?

356

329

381

©NINI HØNCKE

POST 2

Hvilket tal har 5 tiere og 2 enere

121

452

387

©NINI HØNCKE

©NINI HØNCKE

POSTELØB

tal 0-1000

MATERIALER

- Poster med opgaver
- Afgrænset område.
- Svarark
- Blyant

FORBEREDELSE

- Print, laminere og klip evt. alle posterne

VEJLEDNING

- Par aktivitet
- Posterne hænges op enten udendørs, på gangen eller i klassen.
- Eleverne løber fra post til post og løser opgaverne sammen.
- Svarene skriver de undervejs på deres svarark.
- Løbet kan laves enten på tid eller til eleverne har været ved alle poster.

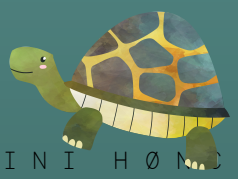

© NINI HØNICKE

OM DENNE UDGIVELSE

Tusind tak fordi du downloadede POSTELØB -tal 0-1000
Håber du og dine elever kan få glæde af det.

Dette materiale er udarbejdet af NINI HØNCKE og udgivet på BubbleMinds.dk
Hvis du har spørgsmål eller kommentarer, håber jeg, du kontakter mig på ninihoencke@gmail.com

Al kopiering, analogt og digitalt, af dette materiale eller dele deraf er tilladt i henhold til undervisningsinstitutionens aftale med Copydan Tekst & Node. Kopiering, der går ud over begrænsningsreglerne i aftalen med Copydan Tekst & Node, kan alene finde sted efter forudgående aftale med licensgiver.'

Fonts & Cliparts by

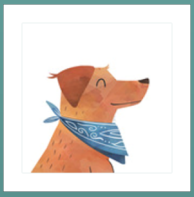

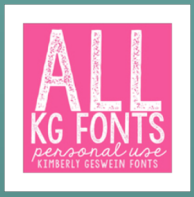

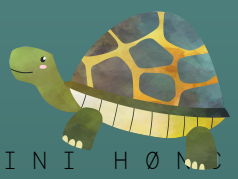

© NINI HØNCKE

POST 1

Hvad har tallene til fælles?

356

329

381

©NINI HØNCKE

POST 2

Hvilket tal har 5 tiere og 2 enere

121

452

387

©NINI HØNCKE

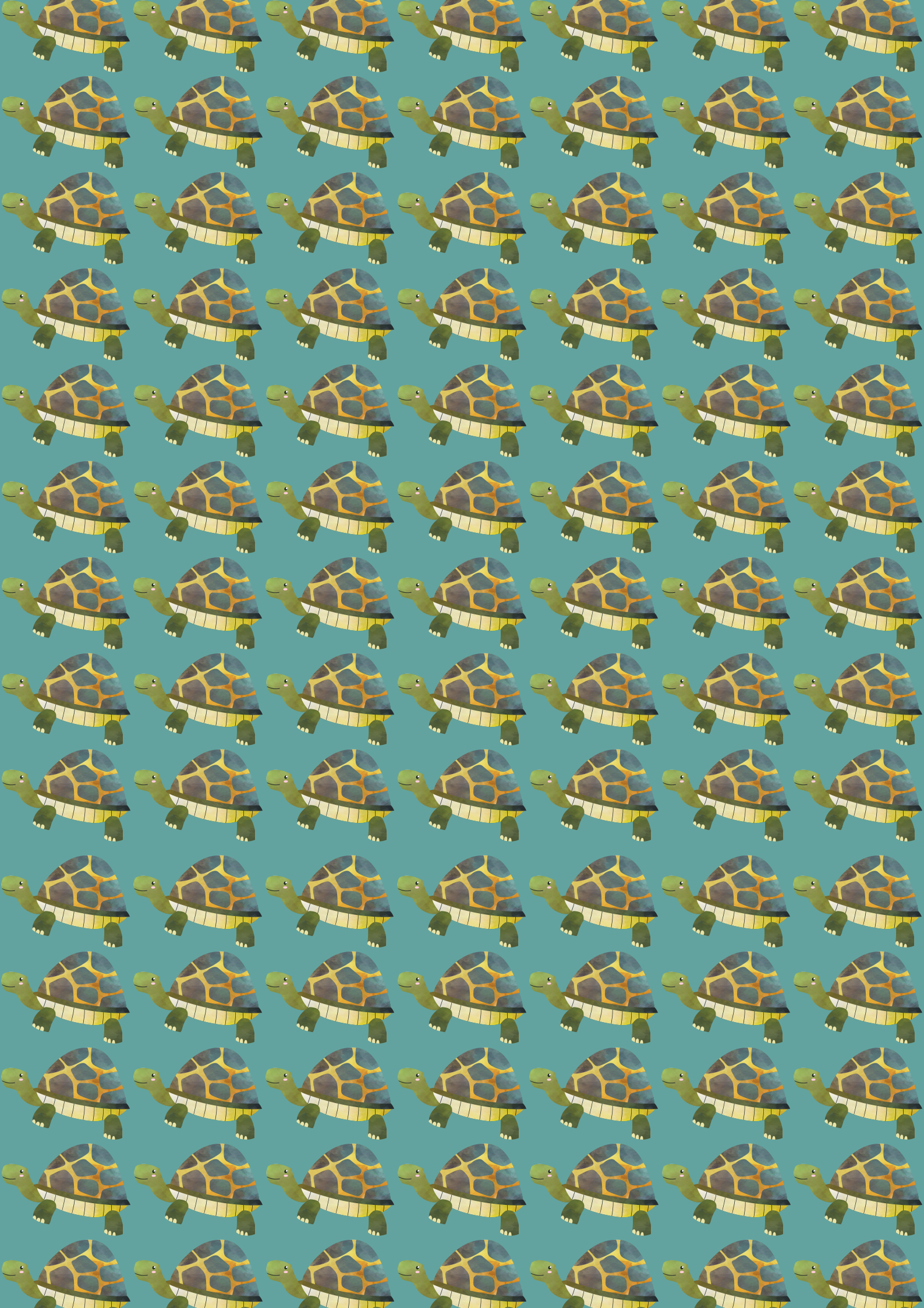

POST 3

Skriv tallene i rækkefølge.
Start med det mindste tal.

471

349

483

©NINI HØNCKE

POST 4

Hvilket tal mangler?

478

?

480

©NINI HØNCKE

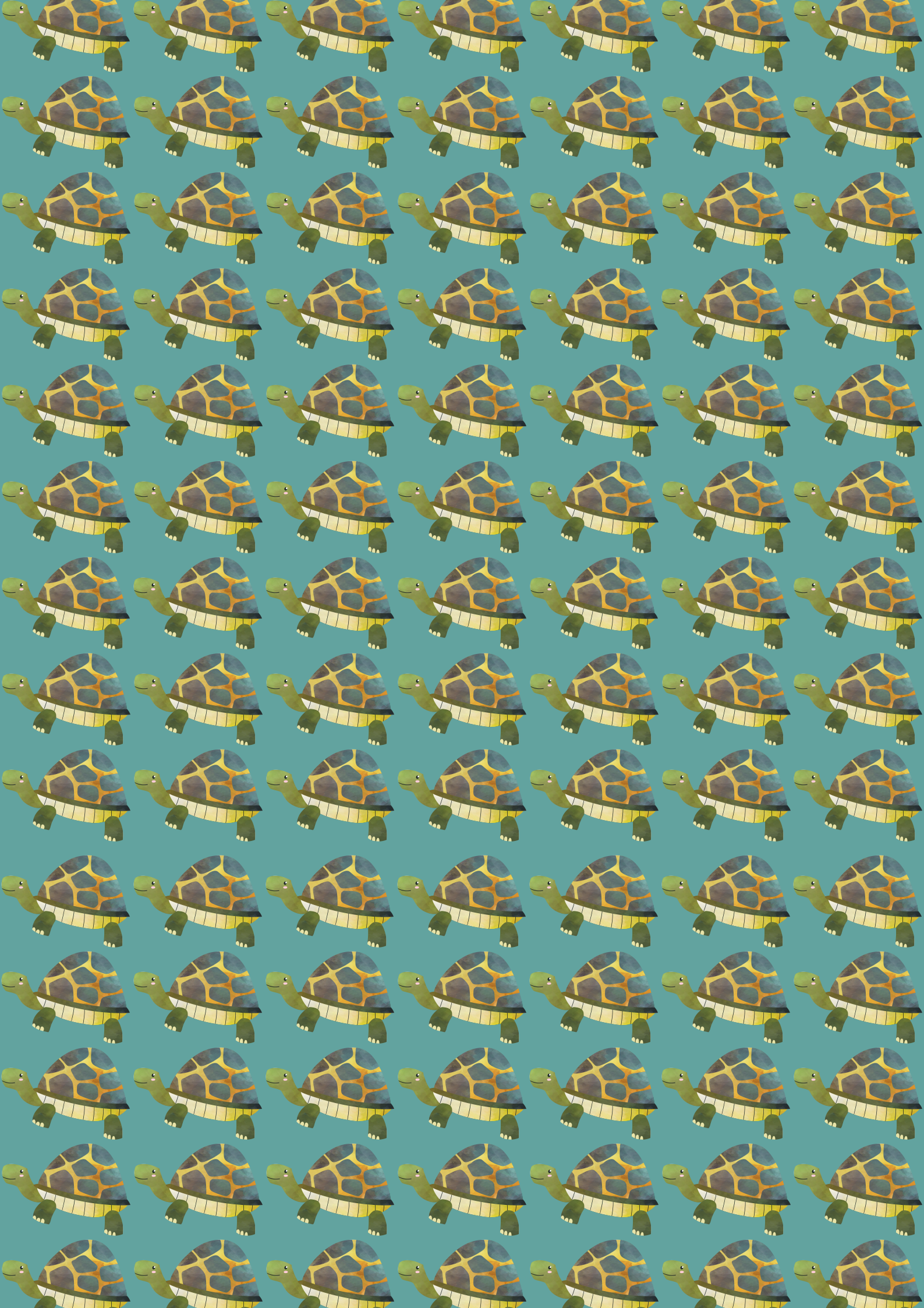

POST 5

Hvad har tallene til fælles?

518	728	488

©NINI HØNCKE

POST 6

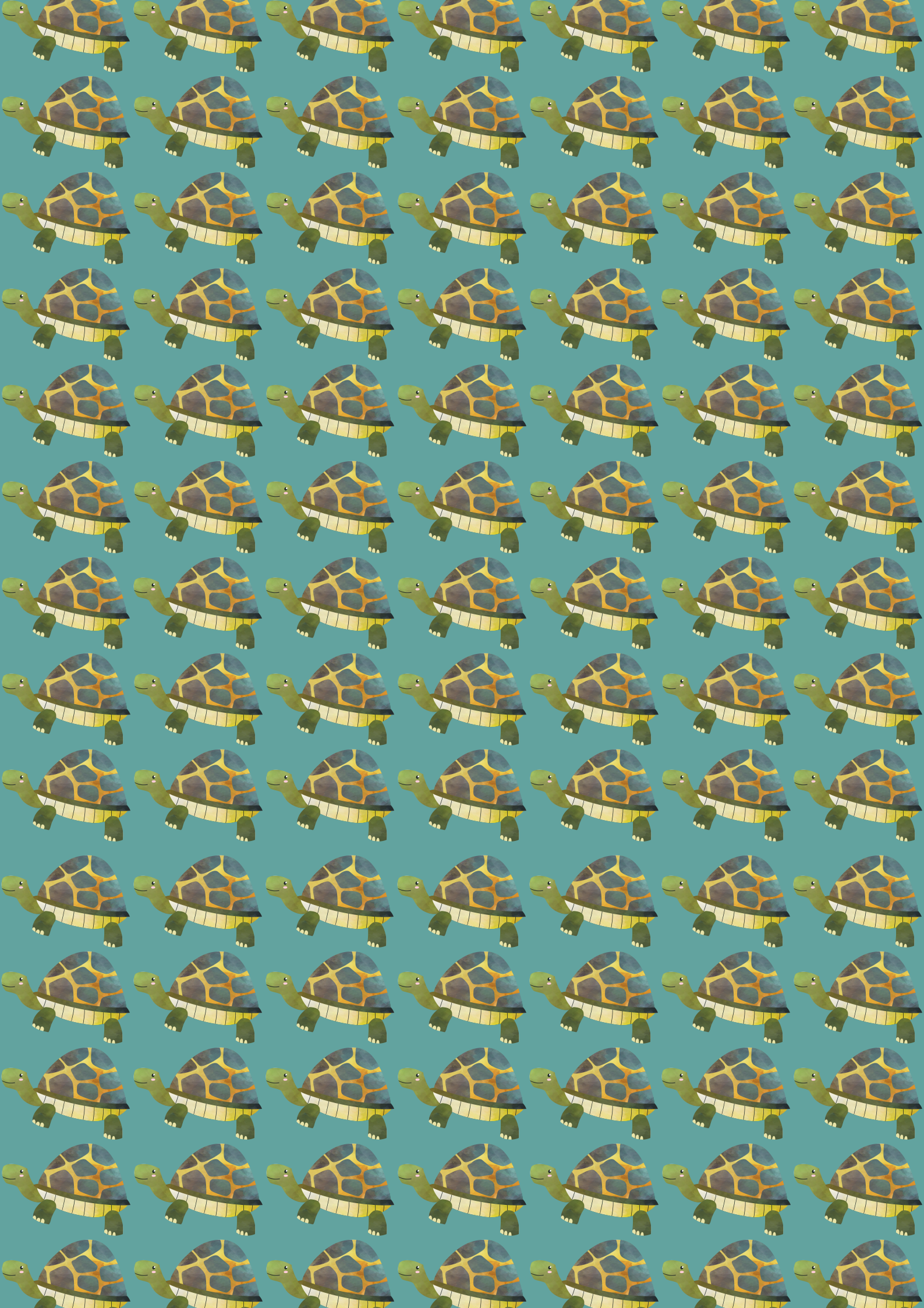

Hvilket tal har 1 hundreder og 0 enere

140	102	16

©NINI HØNCKE

POST 7

Skriv tallene i rækkefølge.
Start med det største tal.

974

945

993

©NINI HØNCKE

POST 8

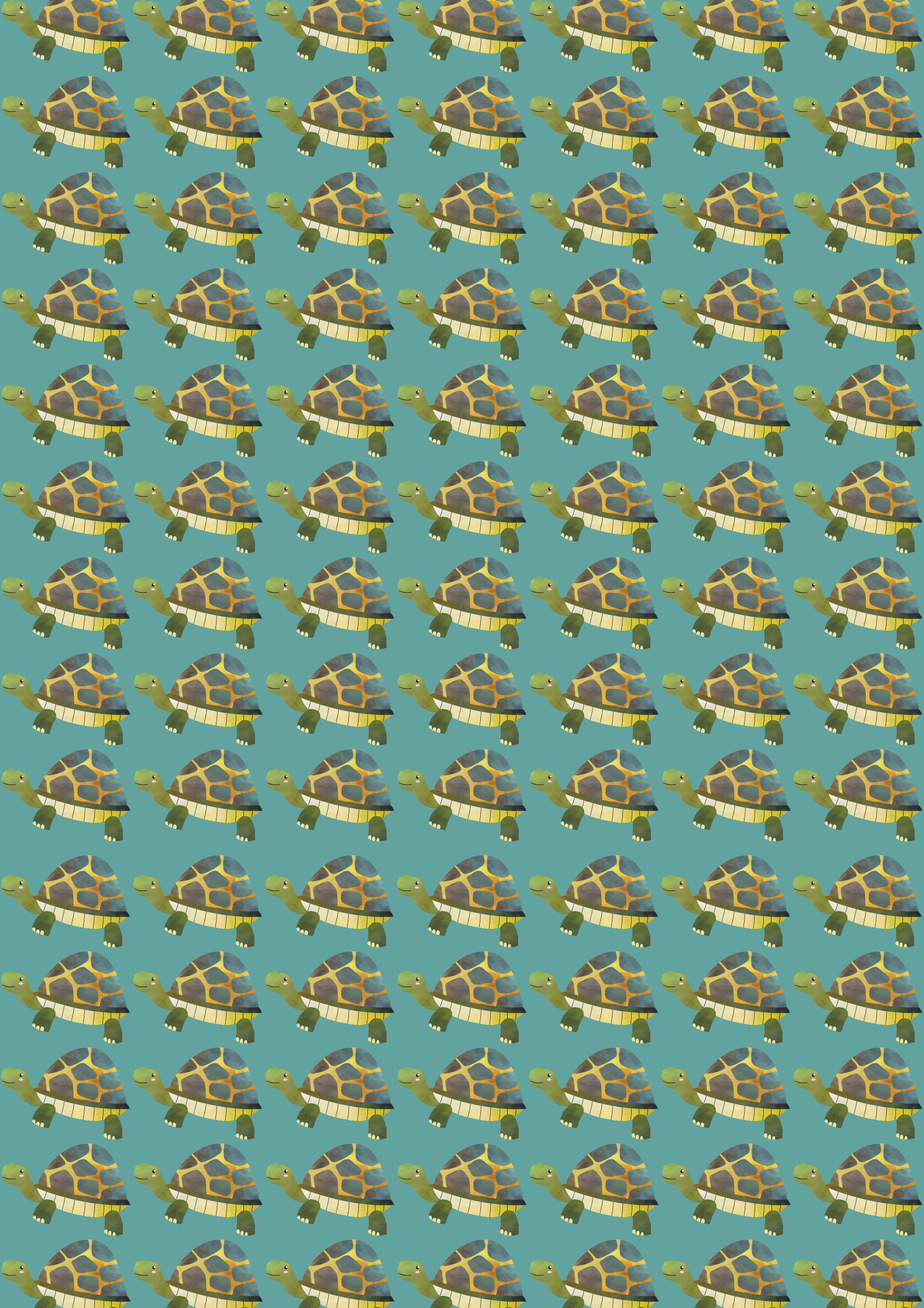

Hvilket tal mangler?

?

845

846

©NINI HØNCKE

POST 9

Hvad har tallene til fælles?

317	302	337

©NINI HØNCKE

POST 10

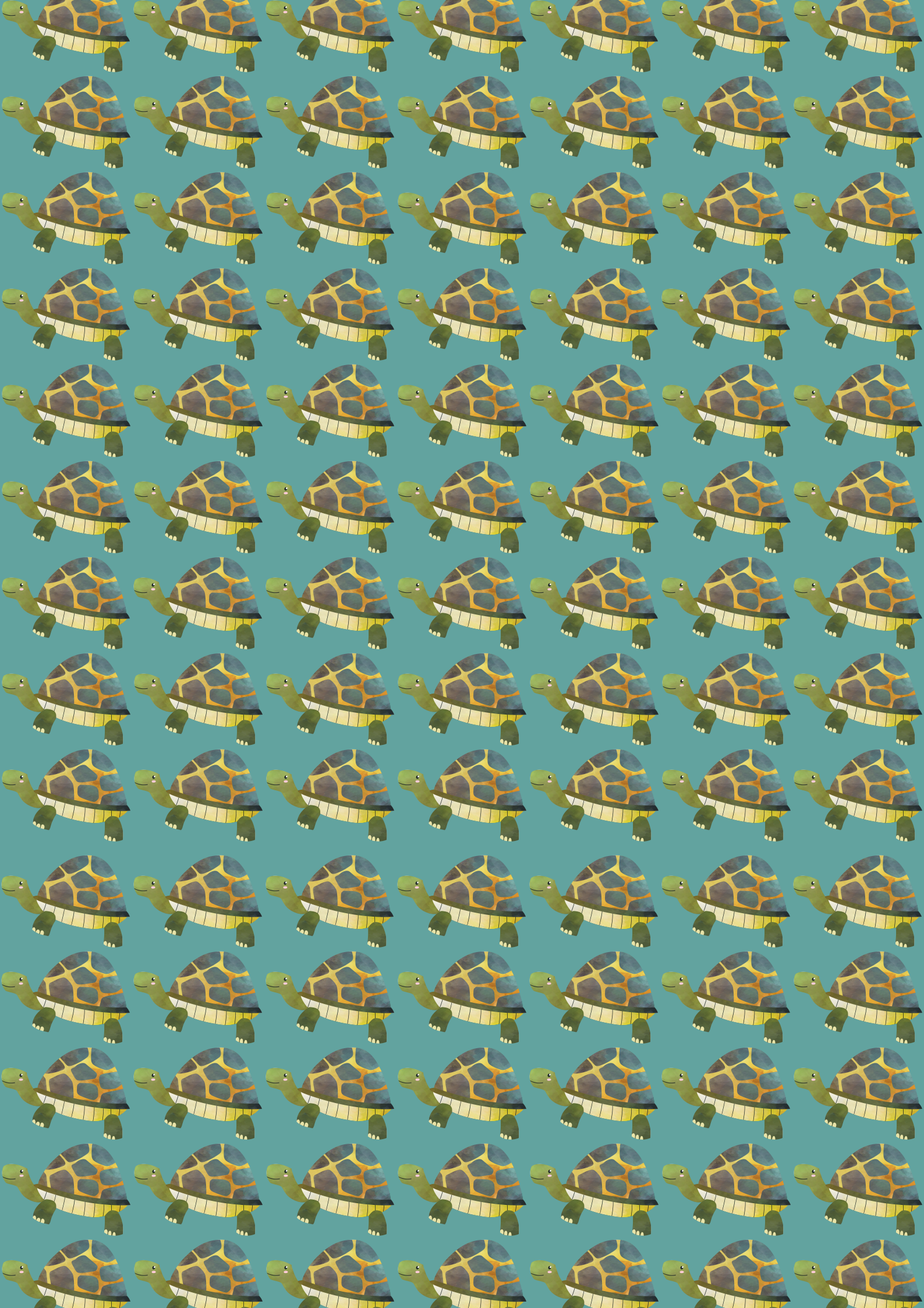

Hvilket tal har 14 tiere?

114	141	14

©NINI HØNCKE

POST 11

Skriv tallene i rækkefølge.
Start med det mindste tal.

731	646	234

©NINI HØNCKE

POST 12

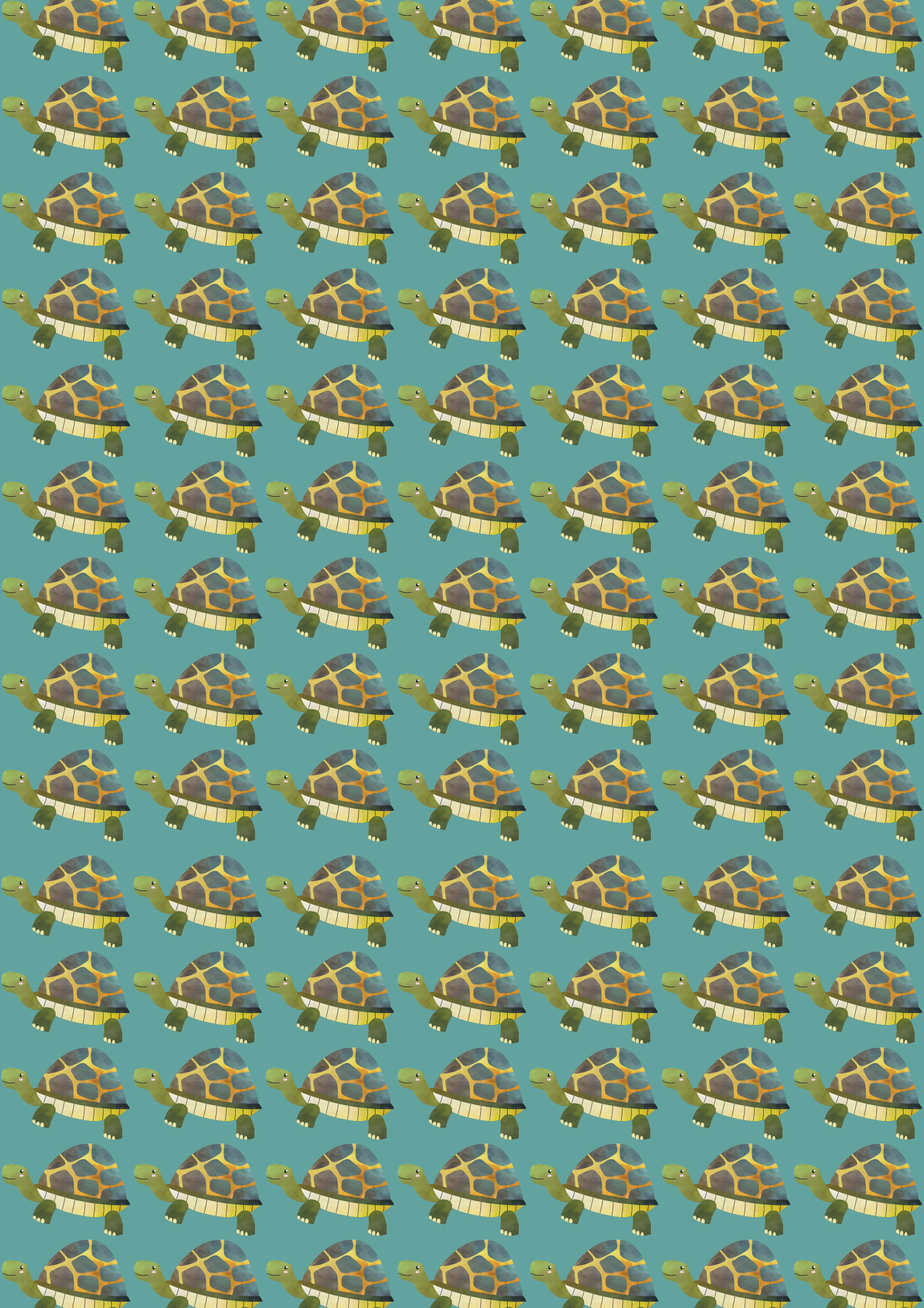

Hvilket tal mangler?

428	429	?

©NINI HØNCKE

POST 13

Hvad har tallene til fælles?

666

606

566

©NINI HØNCKE

POST 14

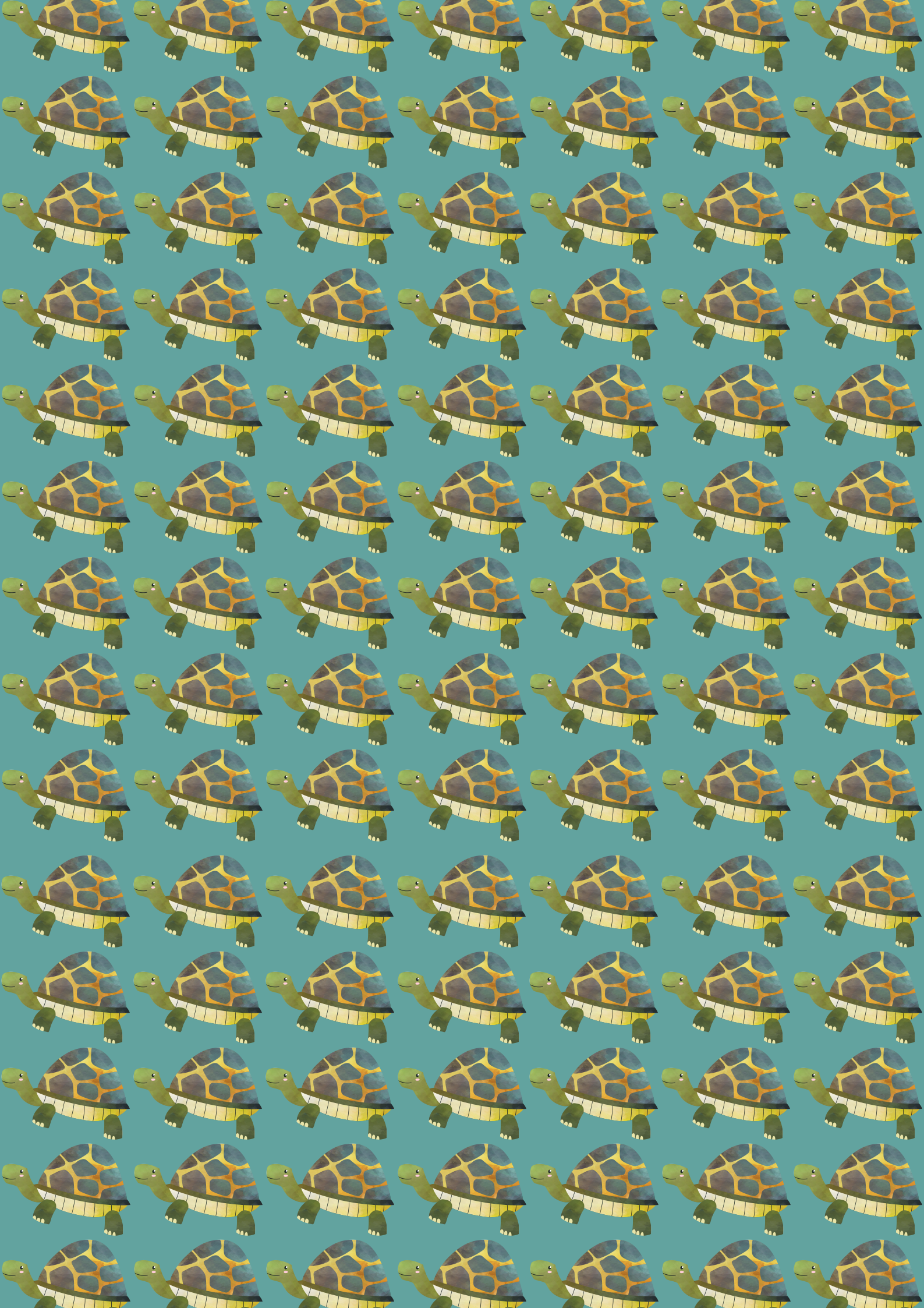

Hvilket tal har flere tiere end enere?

354

323

331

©NINI HØNCKE

POST 15

Skriv tallene i rækkefølge.
Start med det største tal.

819	918	839

©NINI HØNCKE

POST 16

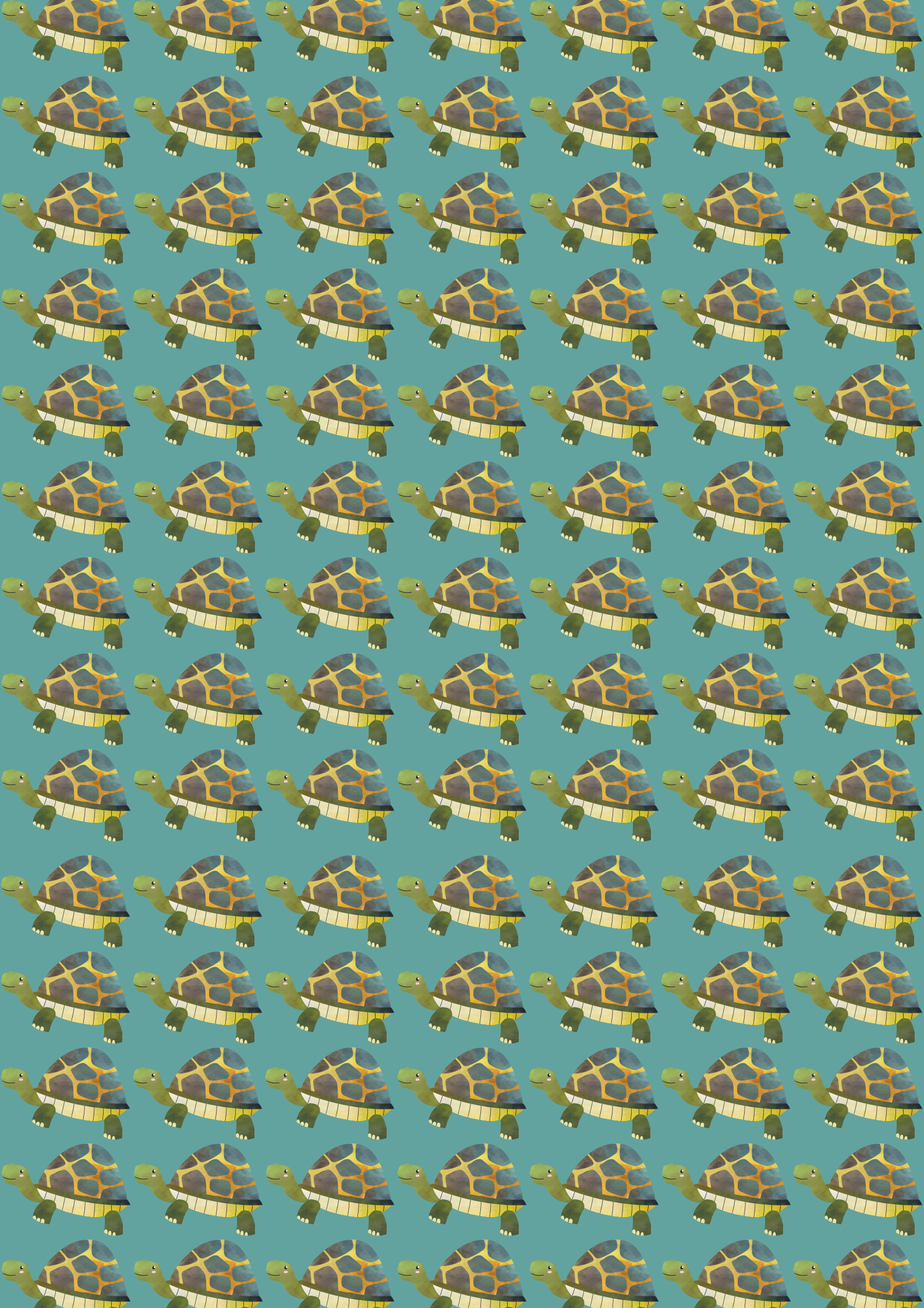

Hvilket tal mangler?

?	880	881

©NINI HØNCKE

SVARARK POSTELØB

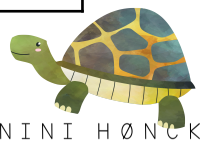

tal 0-1000

1		5		9		13	
2		6		10		14	
3		7		11		15	
4		8		12		16	

©NINI HØNCKE